平成２９年度　有機化学 III 定期試験問題　（その１）

平成２9 年 7 月 27 日（木）実施

問１．

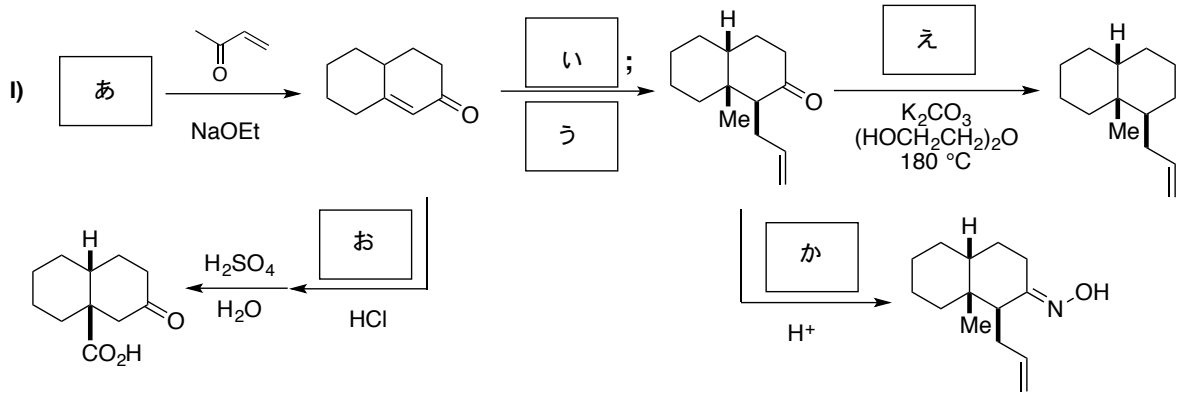

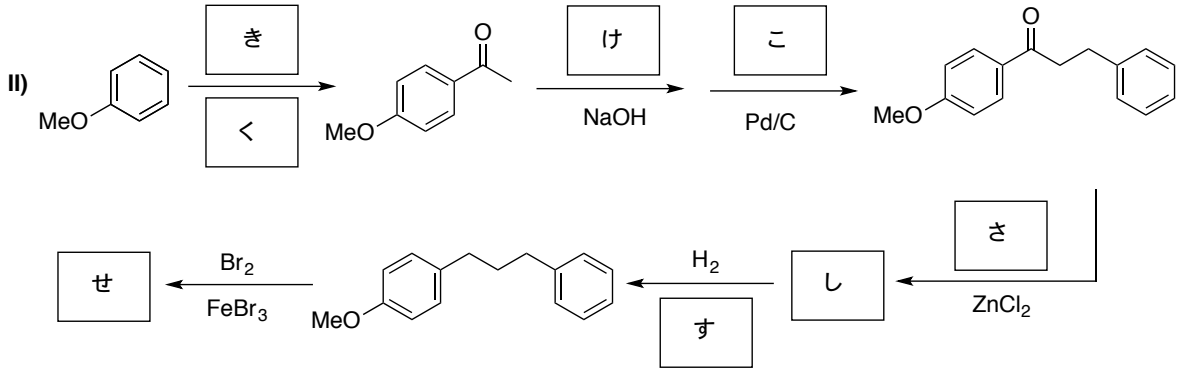

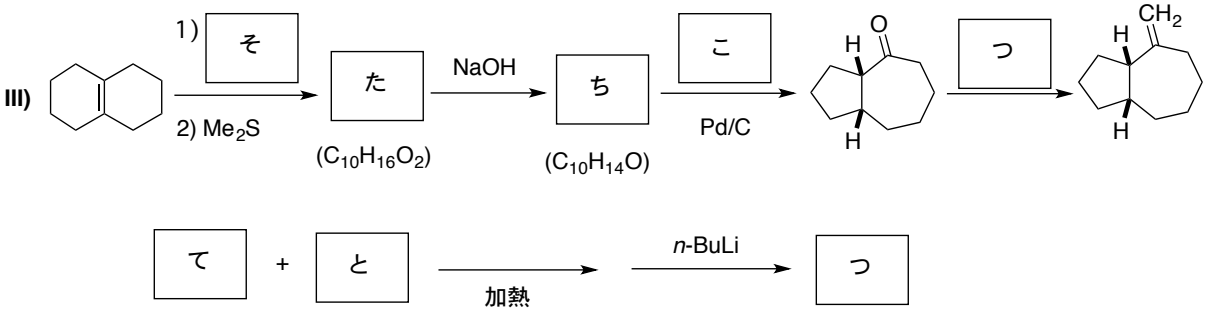

次の反応経路 I) - III) に関して、**あ** ～ **と** に適した化合物の構造、あるいは試薬を記せ。

平成２９年度　有機化学 III 定期試験問題　（その２）

平成２９年７月２７日（木）実施

問２．以下の **(1)** 、**(2)** 、**(3)**を合成する経路を記せ。

(1)

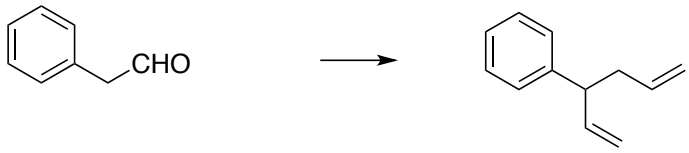

(2)

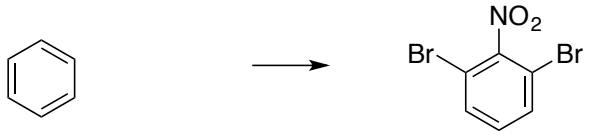

(3)

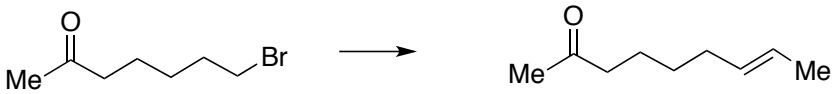

問３．以下の I)、II) 、III)、IV)の反応機構を記せ。

I)

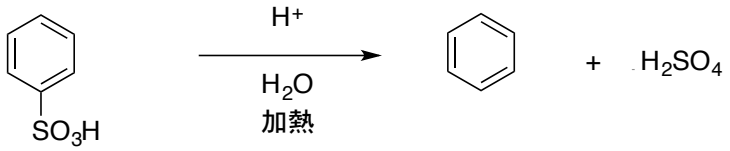

II)

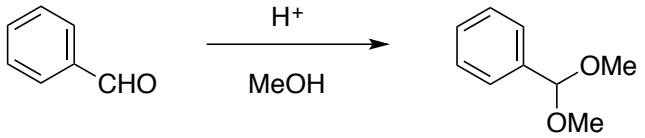

III)

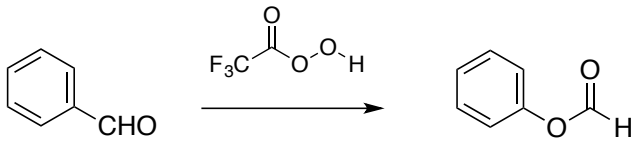

IV)

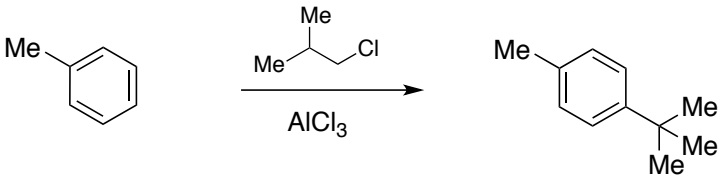